➤ Darstellen von Prozentwerten

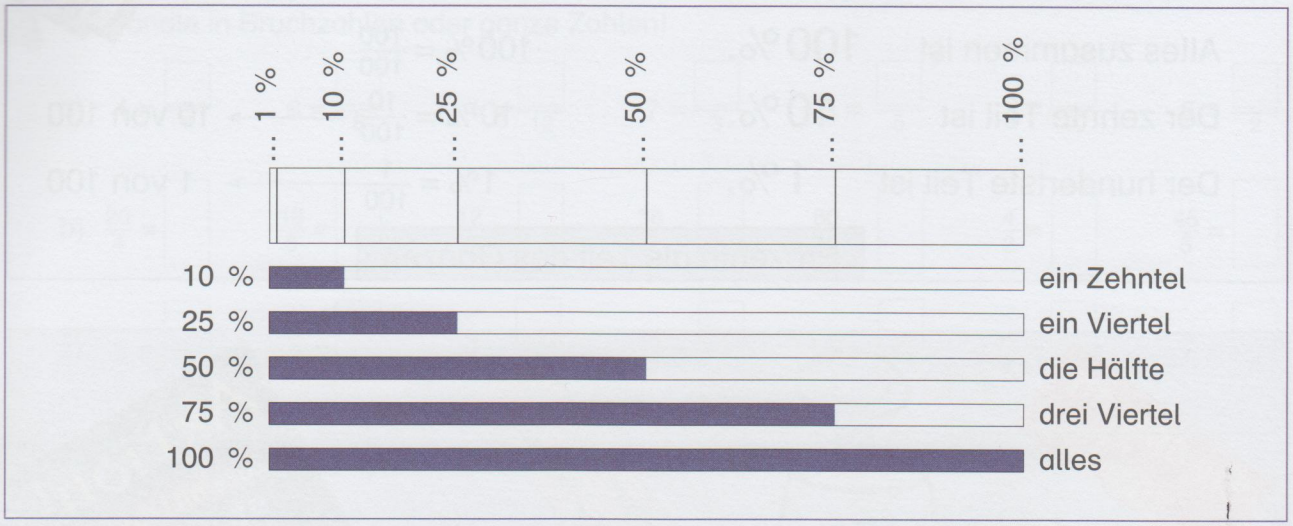

1 Schreibe dazu, wie viel Prozent der jeweiligen Fläche eingefärbt sind!

a)

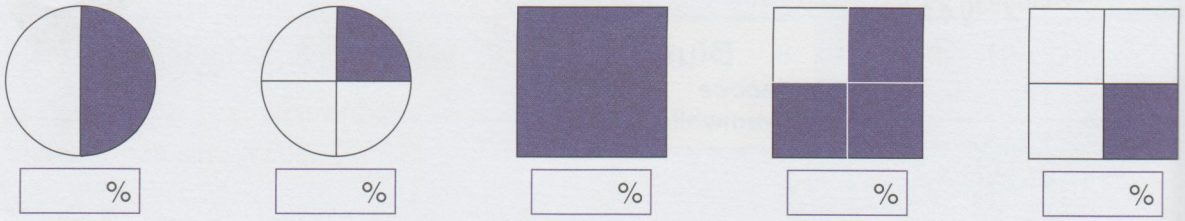

b) Wie viel % wurden bemalt? Schreibe auch den Rest der nicht bemalten Fläche ein!

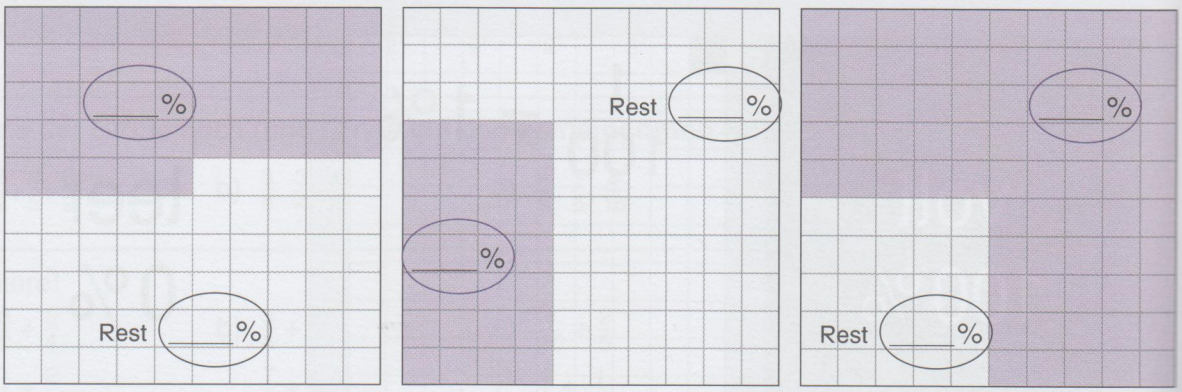

c) Male an und trage ein!

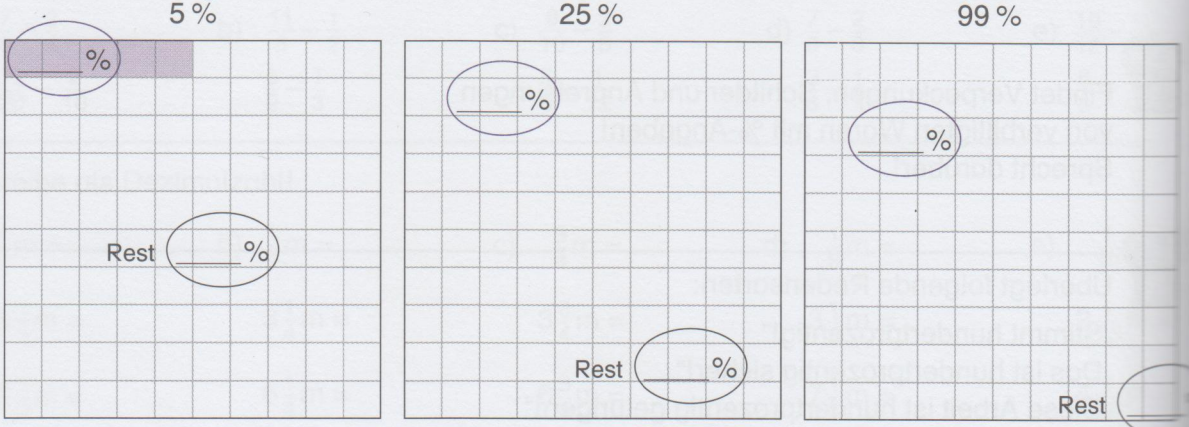